Längen messen: Mit dem Lineal arbeiten - Arbeitsblatt 8 https://levrai.de

Name: _____ Klasse: _____ Datum: _____

Zentimeter und Millimeter messen **ARBEITSBLATT**

Setze das angefangene Muster fort. Benutze das Lineal.

Aufgabe 1

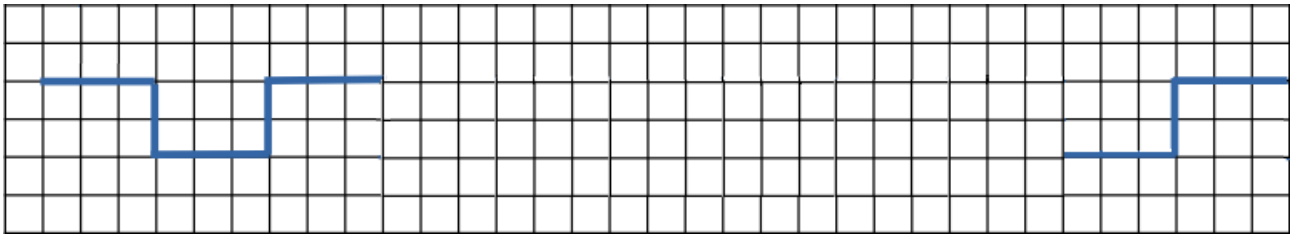

Aufgabe 2

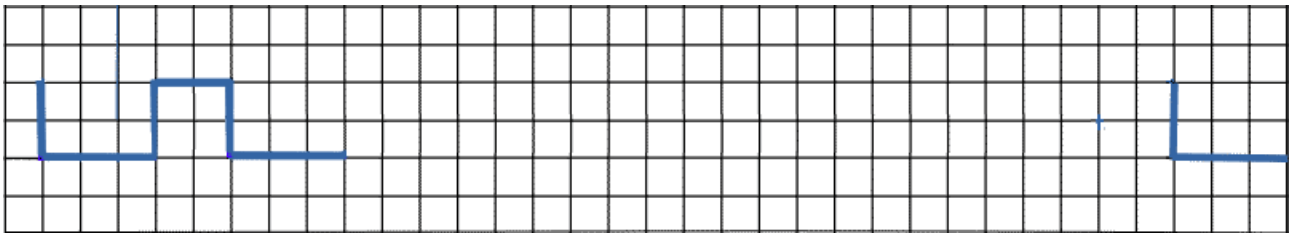

Aufgabe 3

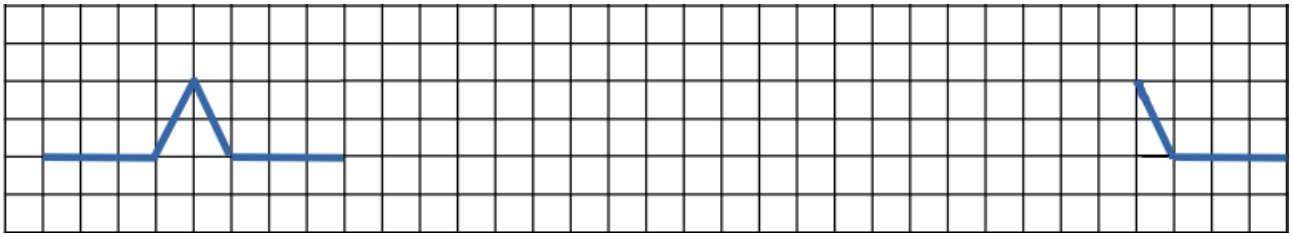

Aufgabe 4 (schwierige Aufgabe)

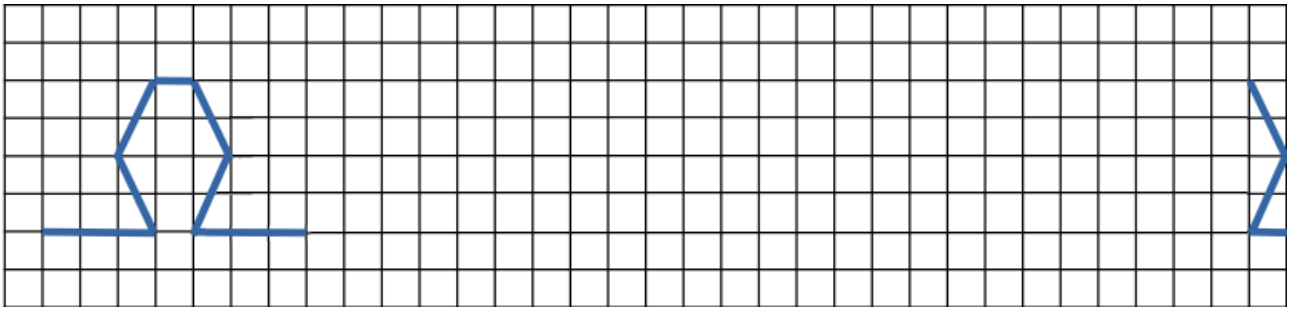

https://online-lernen.levrai.de Mit Zentimetern, Millimetern und Metern in der Grundschule messen, rechnen.
Mit der Quellenangabe sind die Kopiergebühren für den Gebrauch in Schulen abgegolten.

Längen messen: Mit dem Lineal arbeiten - Arbeitsblatt 8 https://levrai.de

Name: _____ Klasse: _____ Datum: _____

Mit dem Lineal arbeiten **LÖSUNG**

Setze das angefangene Muster fort. Benutze das Lineal.

Aufgabe 1

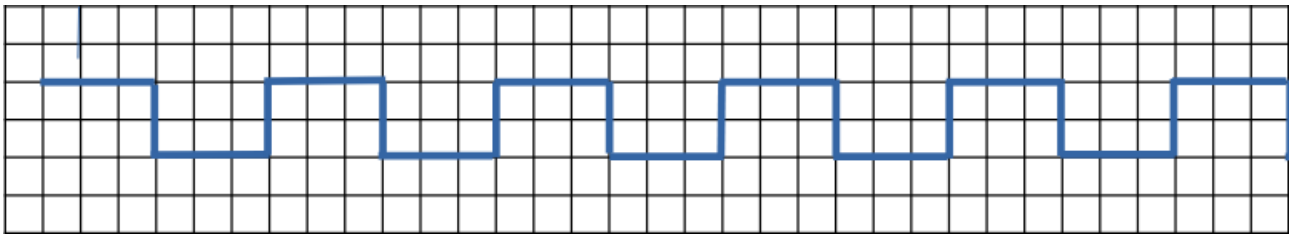

Aufgabe 2

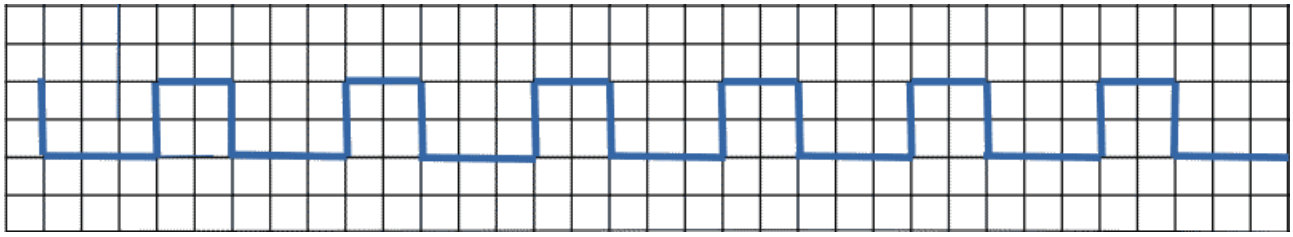

Aufgabe 3

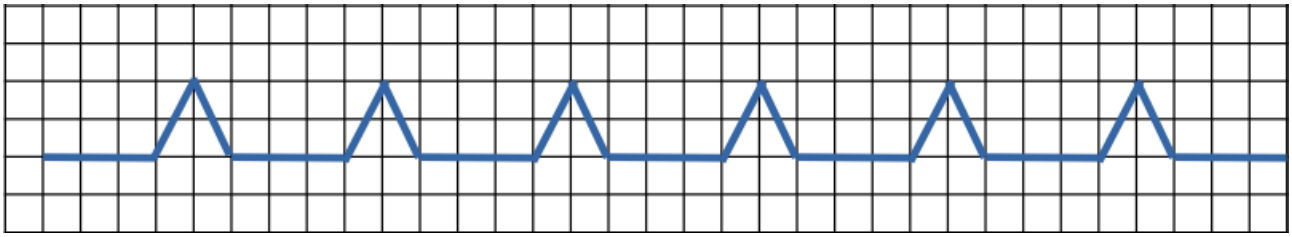

Aufgabe 4

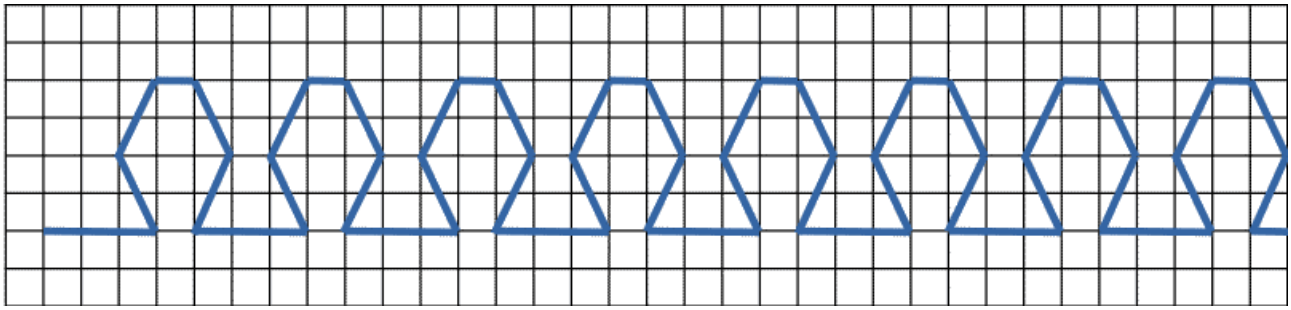

https://online-lernen.levrai.de Mit Zentimetern, Millimetern und Metern in der Grundschule messen, rechnen.
Mit der Quellenangabe sind die Kopiergebühren für den Gebrauch in Schulen abgegolten.